1

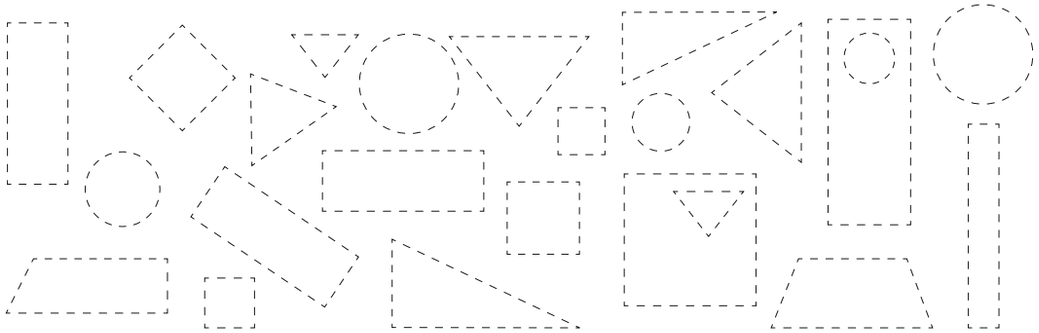

Umfahre Quadrate □, Rechtecke ▭, Dreiecke △ und Kreise ○. Zähle und trage ein.

□	▭	△	○

____ Vierecke bleiben über.

2

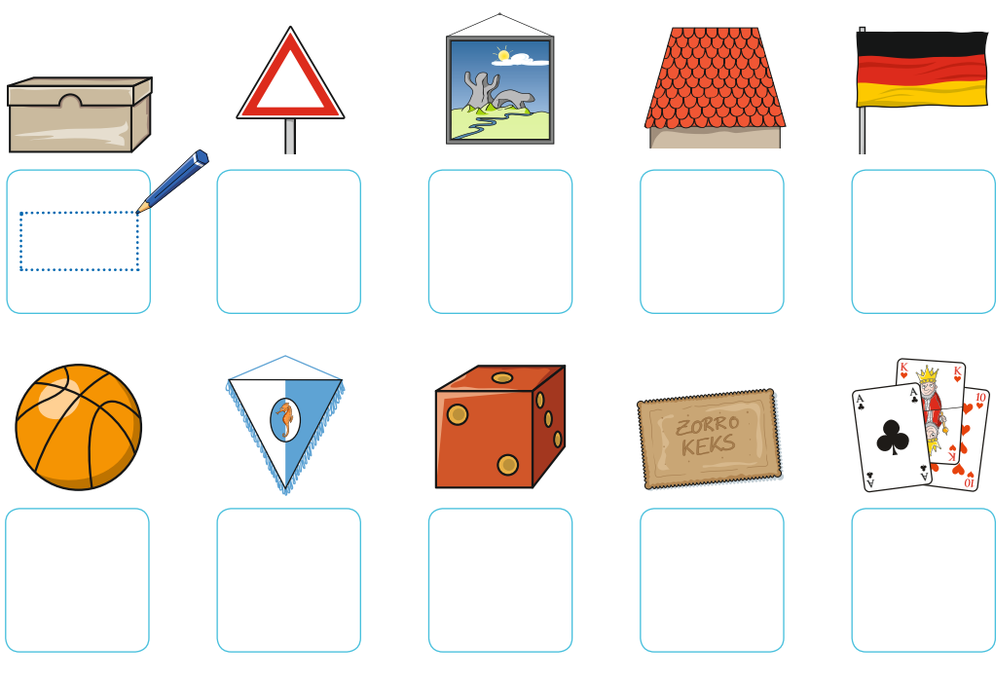

Zeichne die passende Form.

3 Wie viele Kreise erkennst du?

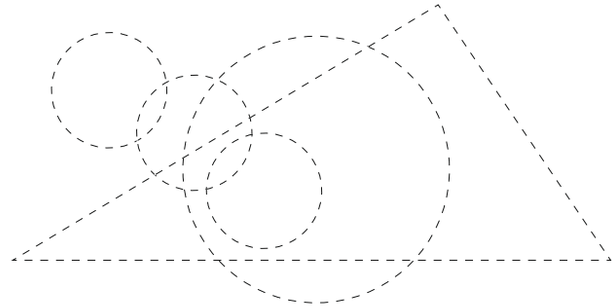

____

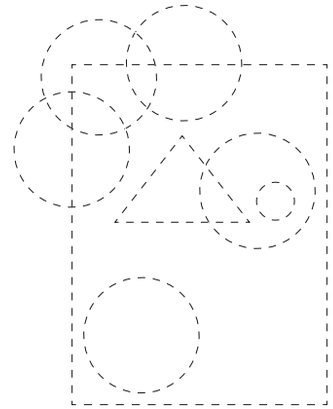

____

4 Wie viele Dreiecke erkennst du?

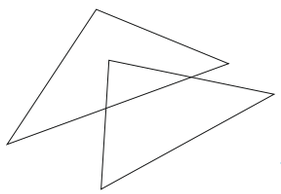

____

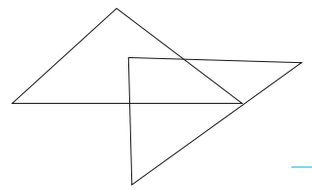

____

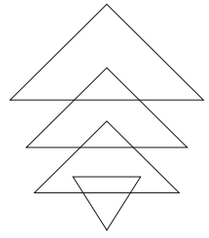

____

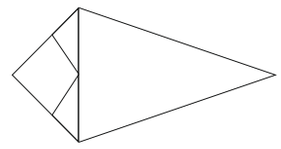

____

5 Wie viele Vierecke erkennst du?

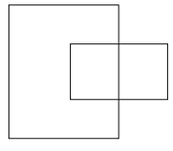

____

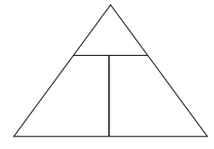

____

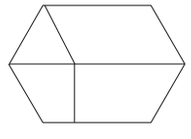

____

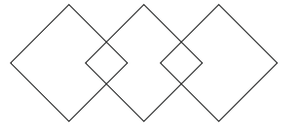

____

STICKER